(1) Folgen Sie den Anweisungen aus dem GeoGebra-Buch.
(2)

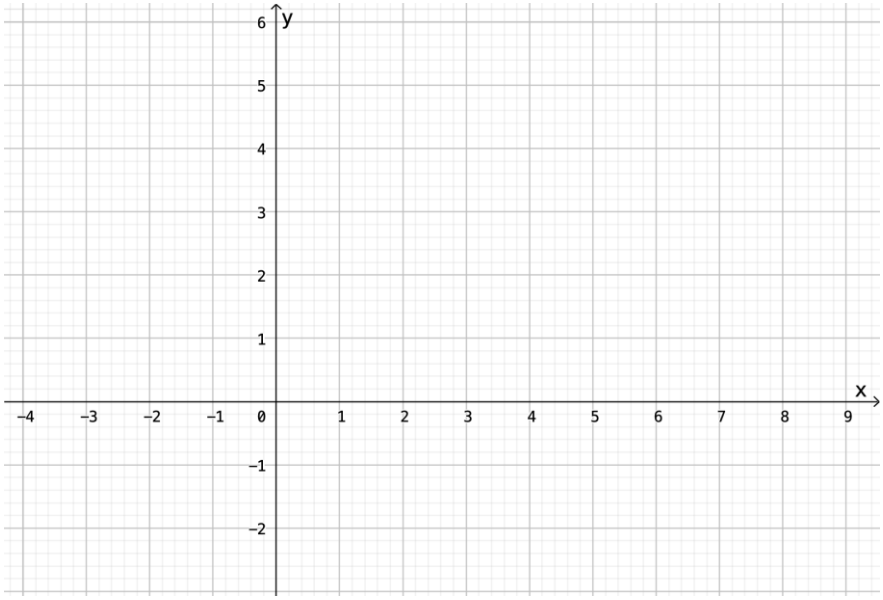

Notieren Sie sich hier die Anweisungen.

Partner 1: y =

Partner 2: y =

Schnittpunkte von zwei Geraden

cc-by-4.0 | tabletBW • 2BFS • Baden-Württemberg

(3) Berechnung des Schnittpunkts von Partner 1 und Partner 2:

(4) Notieren Sie:

Vorgehen zur Berechnung von Schnittpunkten

(1)

(2)

(3)

(4)

(5)

cc-by-4.0 | tabletBW • 2BFS • Baden-Württemberg

Übungsphase 1

cc-by-4.0 | tabletBW • 2BFS • Baden-Württemberg

Übungsphase 2

cc-by-4.0 | tabletBW • 2BFS • Baden-Württemberg

Übungsphase 3

Lösungsbuchstabe:

cc-by-4.0 | tabletBW • 2BFS • Baden-Württemberg